





# «Дорожная разметка. Виды разметки»



# Какие названия групп знаков дорожного движения спрятались за знаками вопроса



# Проверь себя.



Рассмотри картинки  
и определи, к какой  
группе относятся  
дорожные знаки.





?



?





?



?



?







Отгадай тему занятия...



2

5

3

7

1

6

4

8

4

2

3

1

7


6

5

8







# Дорожная разметка





# Дорожная разметка




# АЗБУКА ДОРОЖНОГО ДВИЖЕНИЯ








1.1




1.2.1



1.2.2




1.3




1.4




1.5




1.6




1.7



1.8



1.9



1.10



1.11



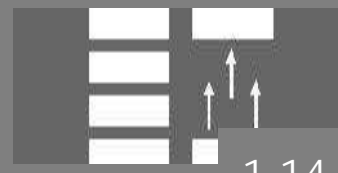
1.12



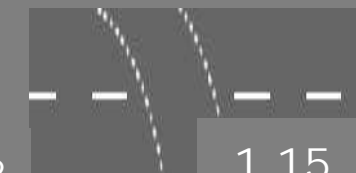
1.13



1.14.1



1.14.2



1.15



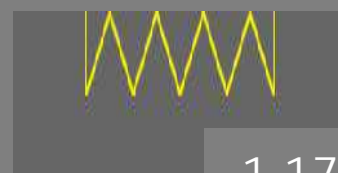
1.16.1



1.16.2



1.16.3



1.17



1.18



1.19



1.20



1.21



1.22



1.23



1.24.1



1.24.2



1.25



# Решение задач





# Тестирование







**«Дорожная  
разметка.  
Виды разметки»**

